Конкурс юных инспекторов движения

«Безопасное колесо »

Приветствуем участников

Станция №1

«Знатоки правил дорожного движения»

Задача №1

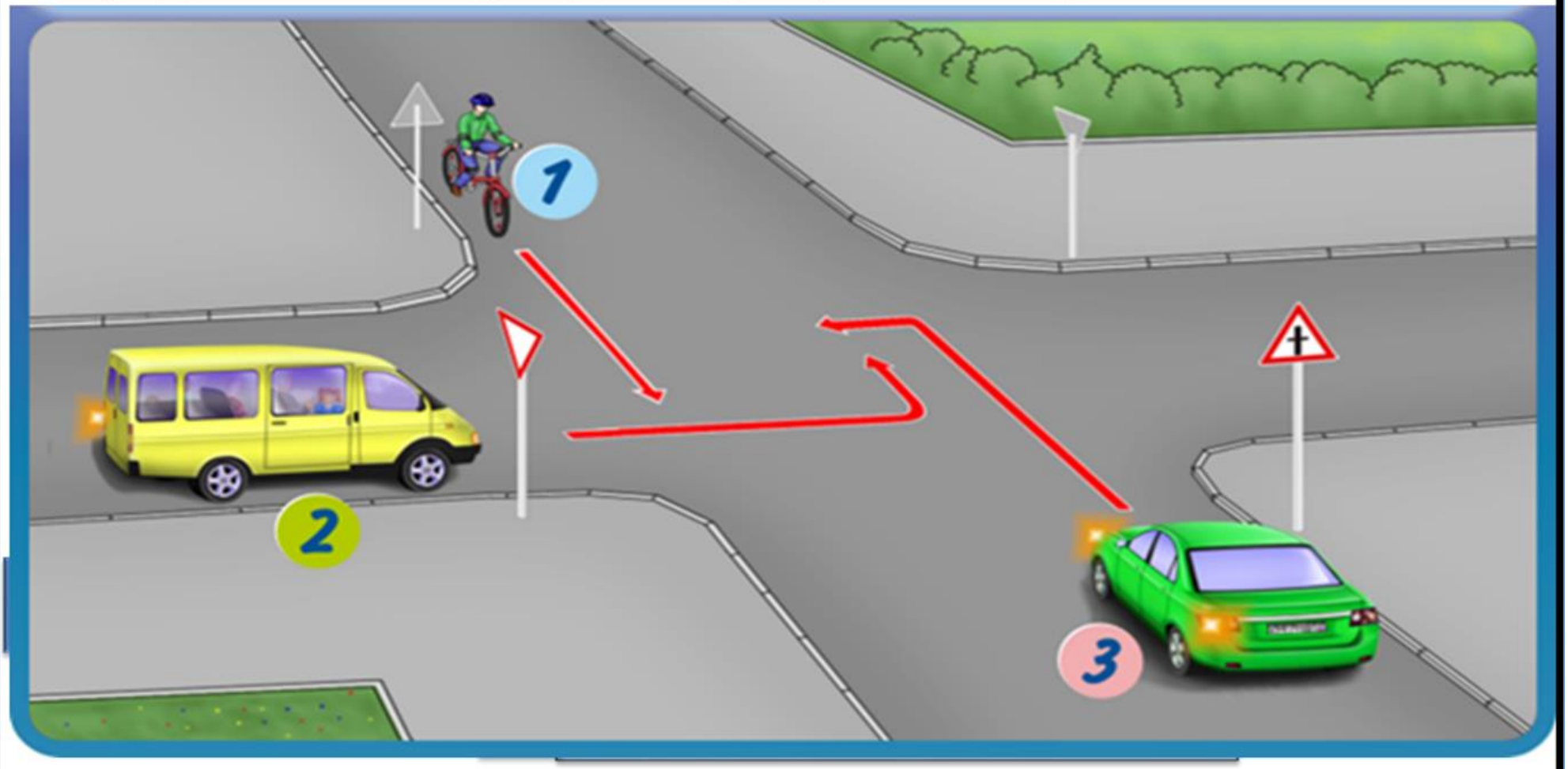

Определите кто проедет перекресток первым?

Задача №2

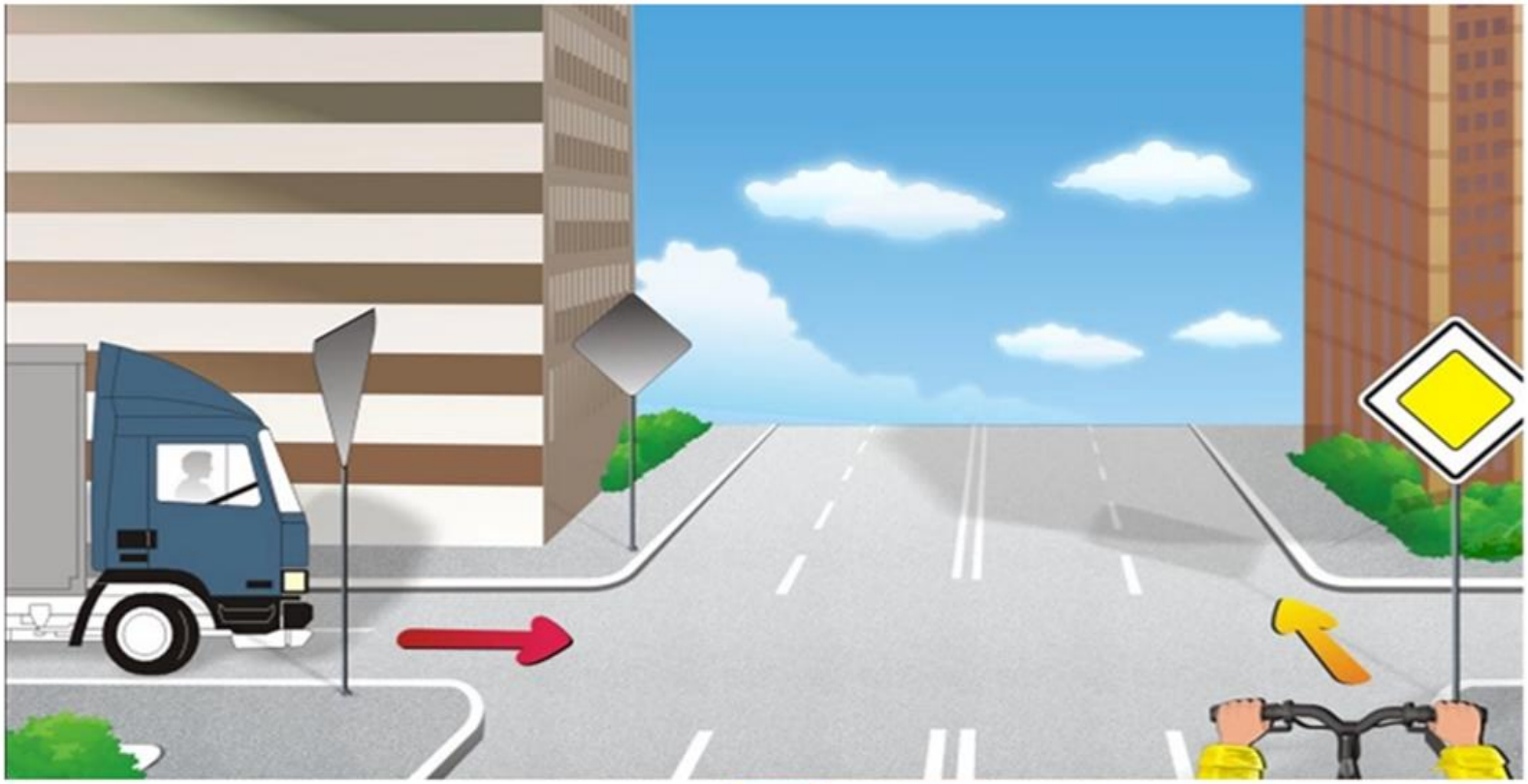

1. Я уступлю грузовику
2. Я проеду первым
3. Данный перекрёсток *равнозначный*

Задача №3

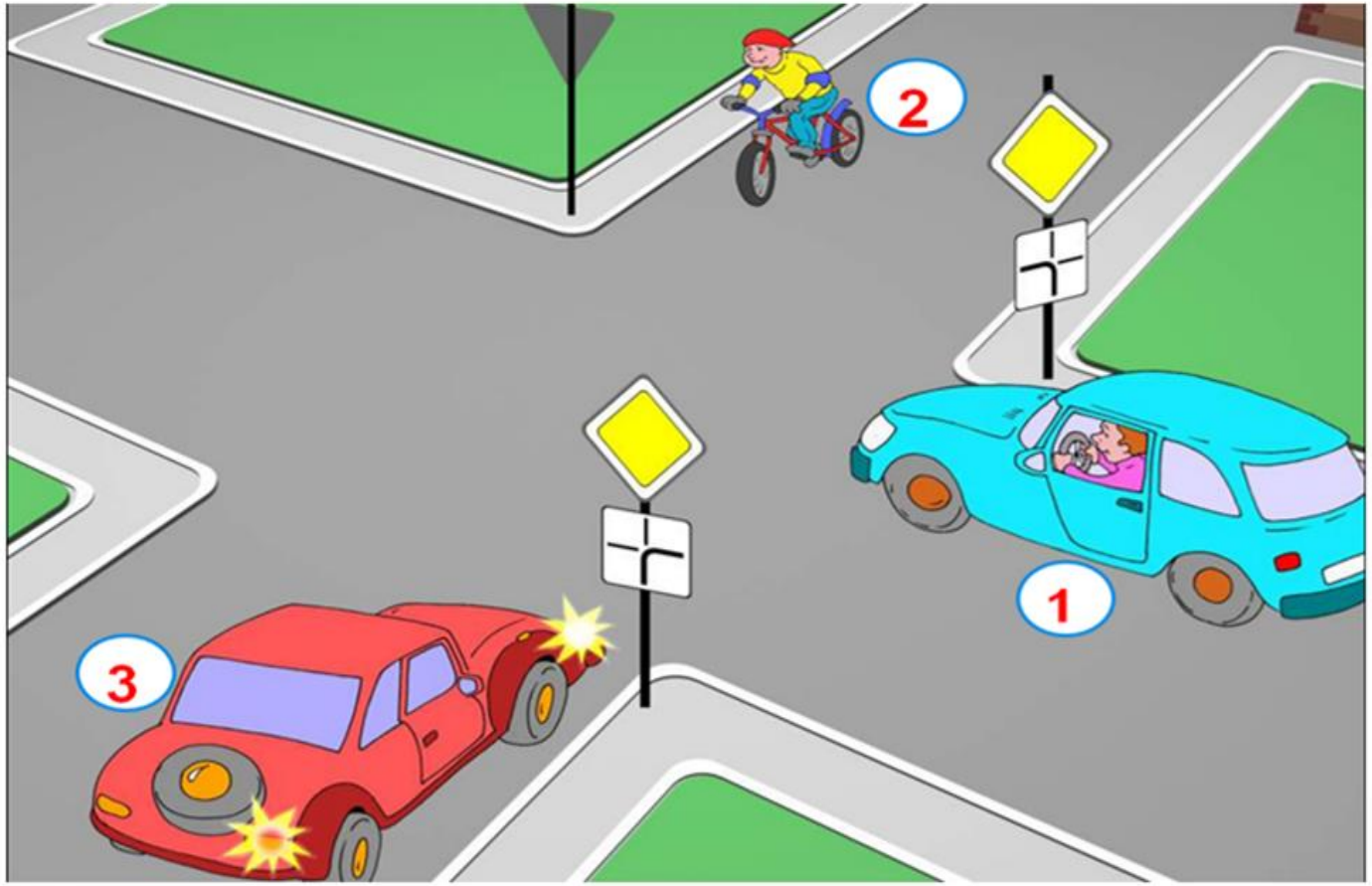

Кто проедет перекресток последним?

Задача № 4

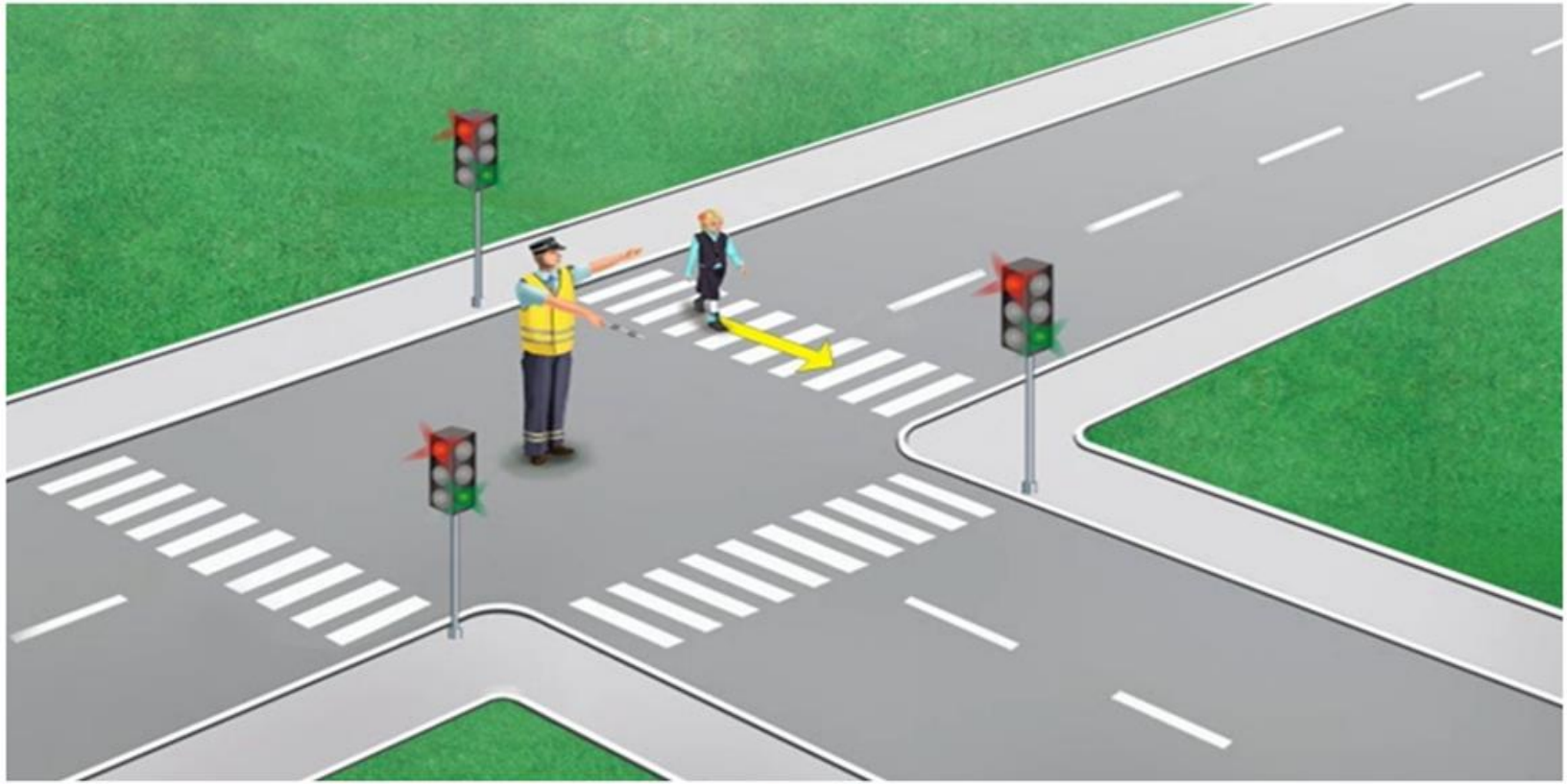

1. Пешеход *соблюдает* ПДД потому что идет на зеленый сигнал светофора
2. Пешеход *нарушает* ПДД
3. Регулировщик *разрешает* движение пешеходу

Задача № 5

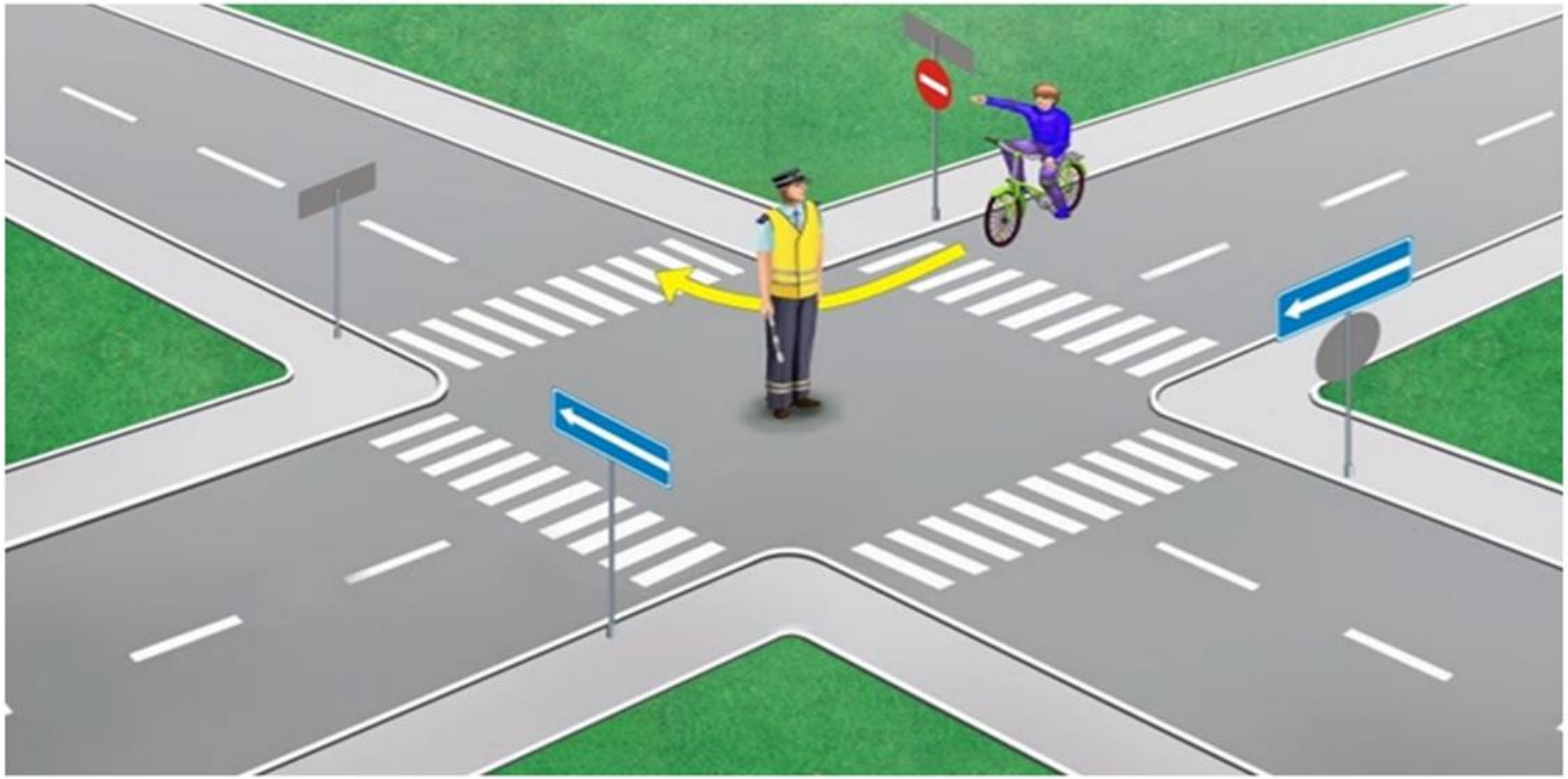

1. Велосипедист *нарушает* ПДД
2. Велосипедист *соблюдает* ПДД
3. Регулировщик запрещает движение велосипедисту

Задача № 6

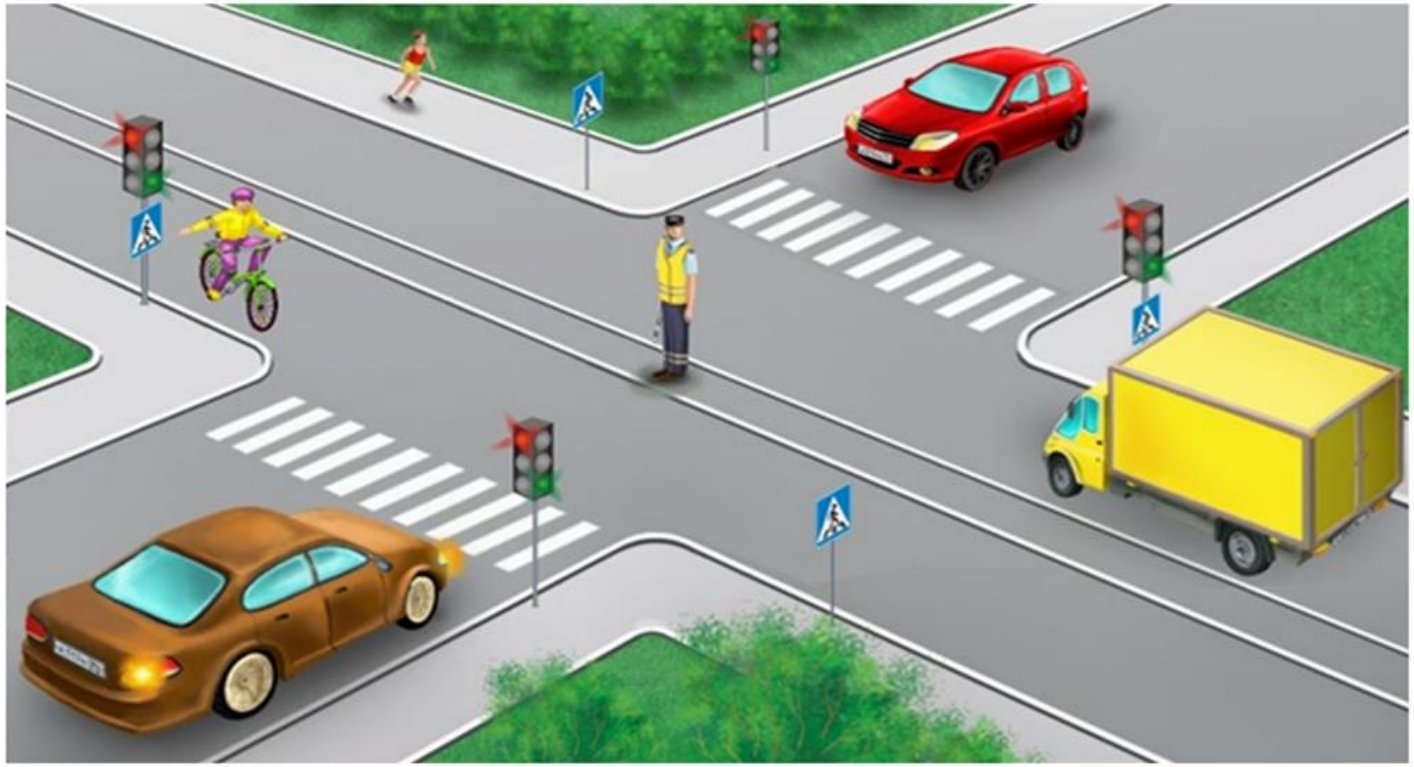

1. Регулировщик разрешает движение легковым автомобилям
2. «Газель» и велосипедист проедут одновременно
3. Регулировщик запрещает велосипедисту поворот *направо*

Задача № 7

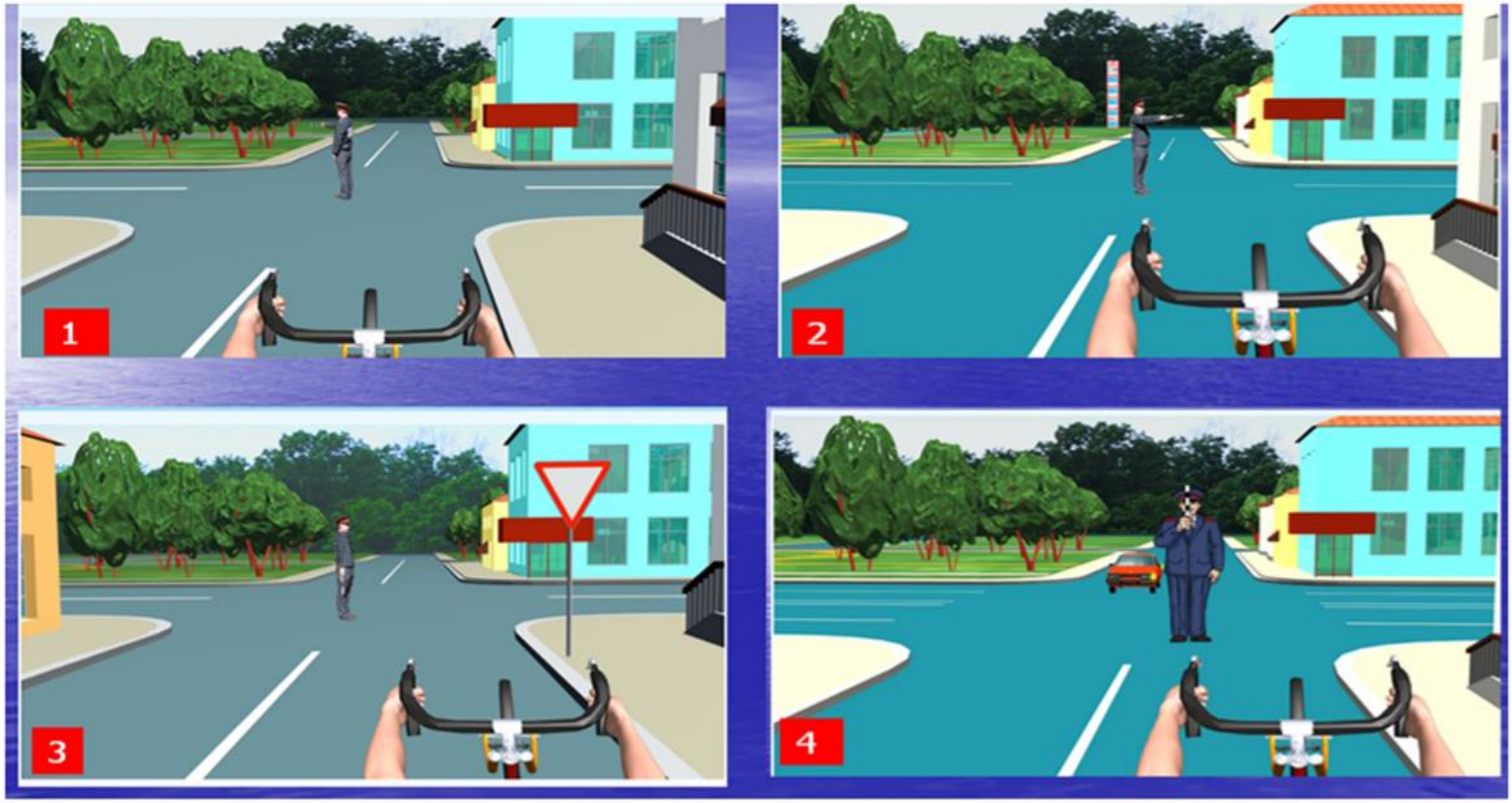

На каком рисунке велосипедист имеет право продолжить движение налево?

Задача № 8

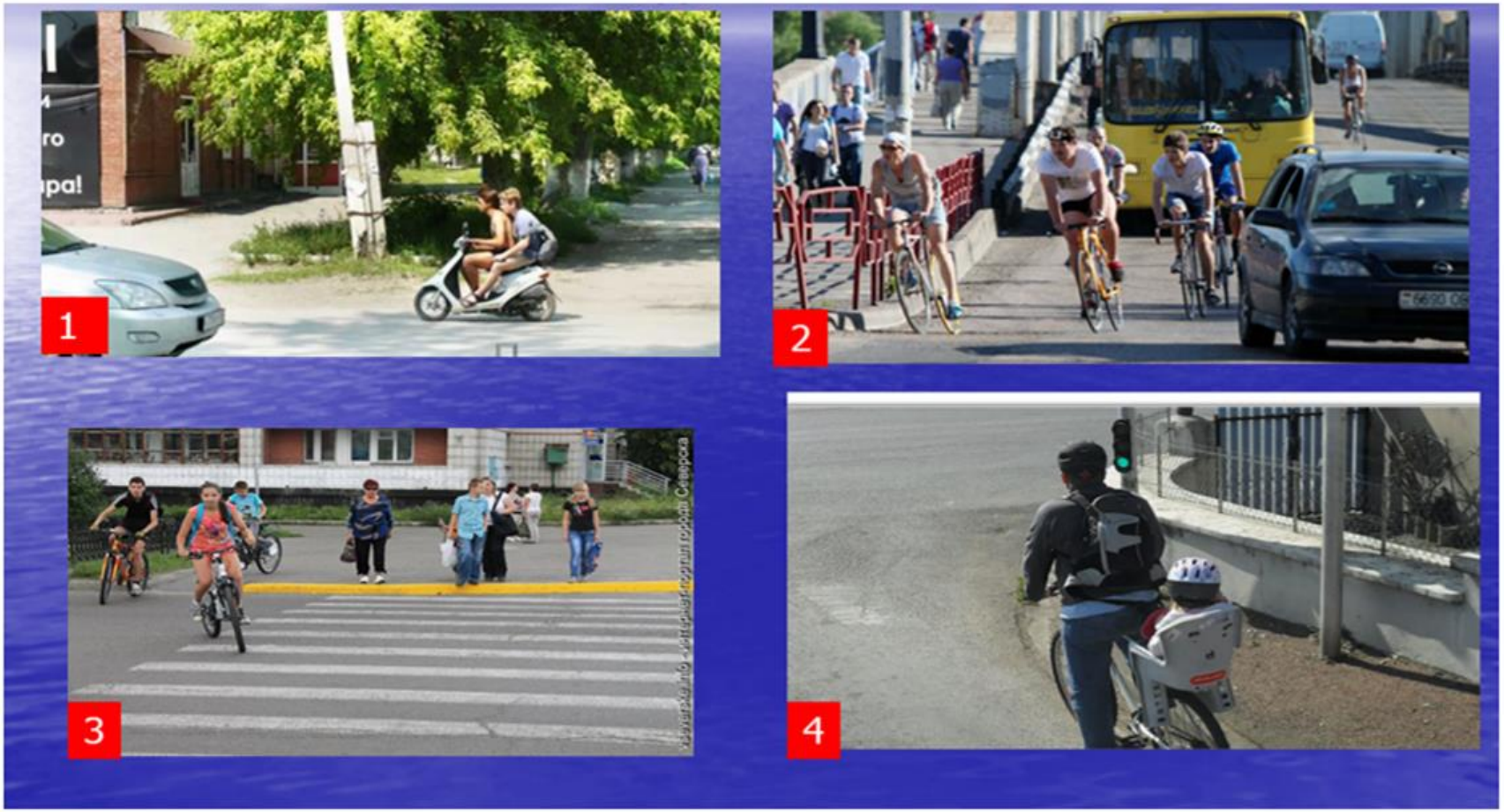

Отметь тех, кто соблюдает правила дорожного движения.

Задача № 9

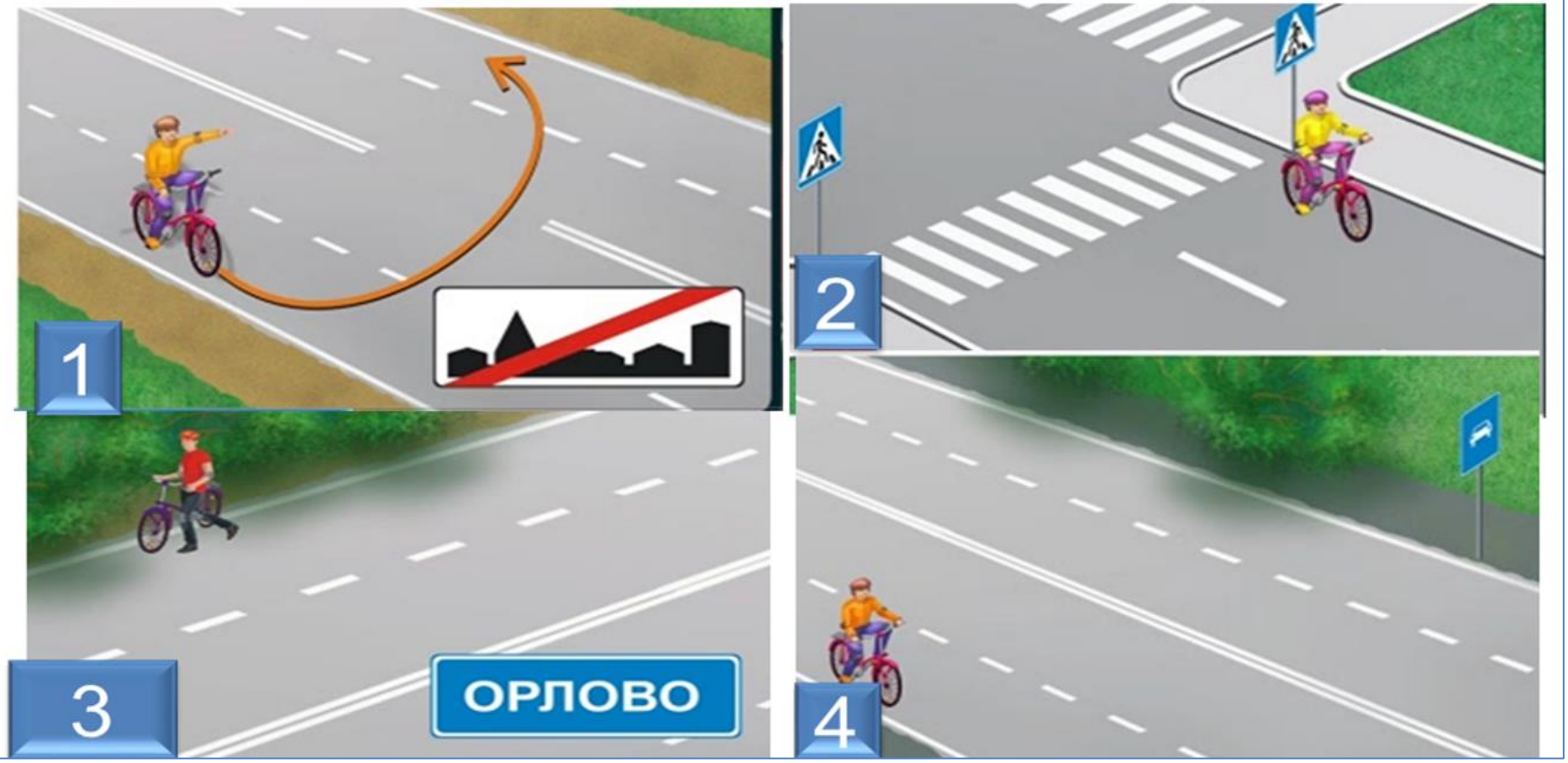

Отметь соблюдающих правила дорожного движения

Задача №10

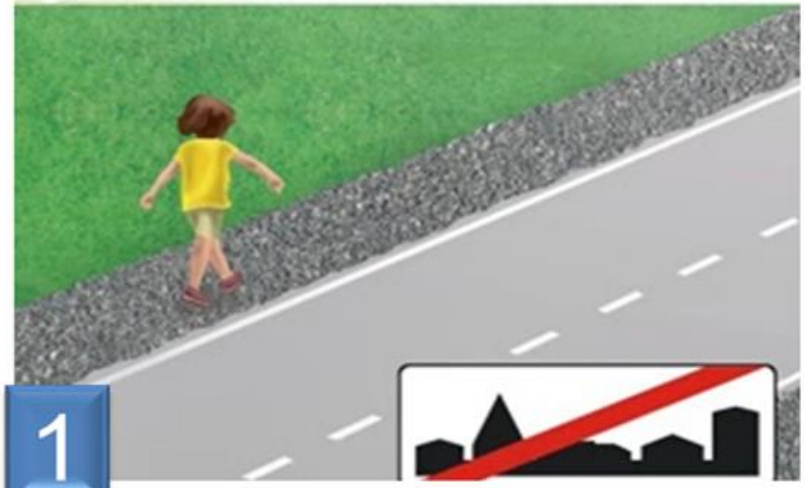

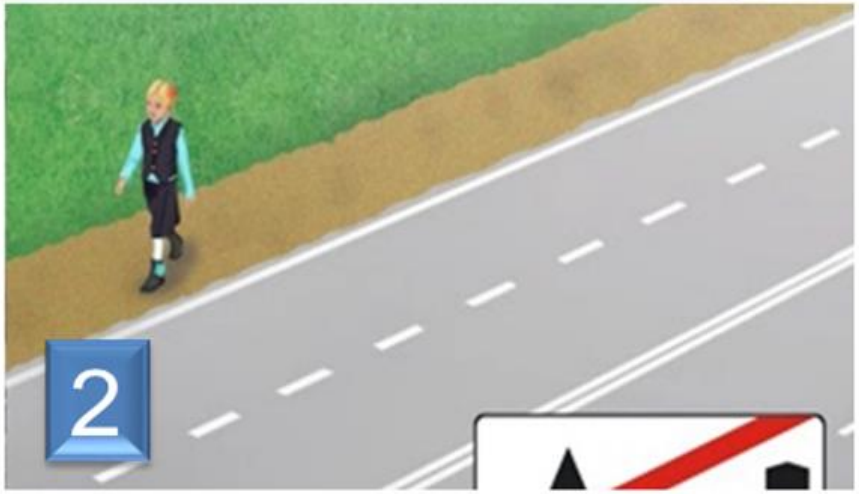

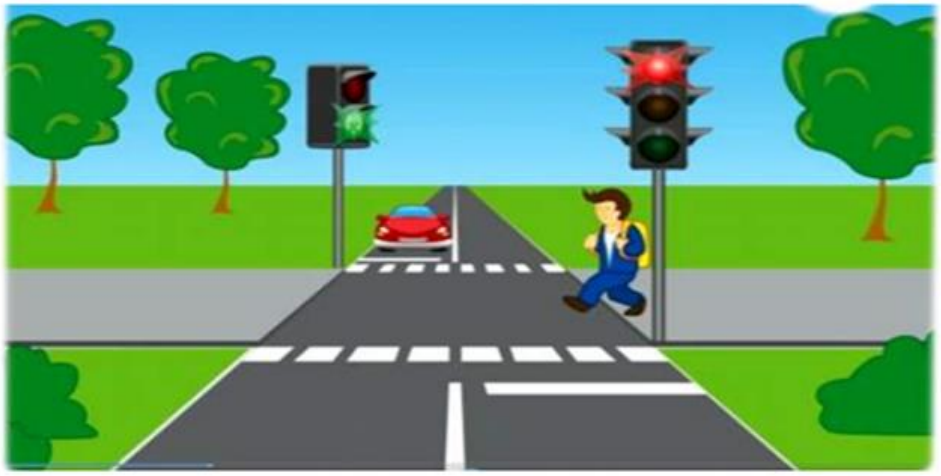

Отметь нарушителей

Задача № 11

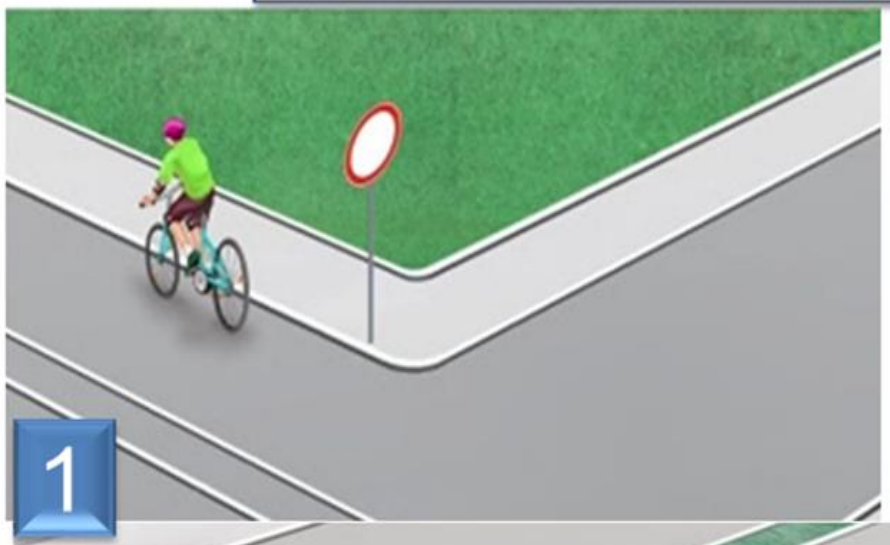

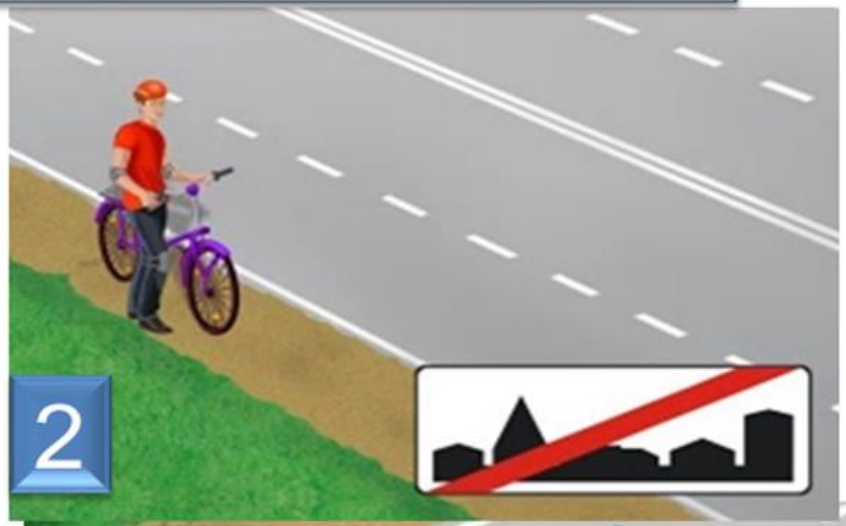

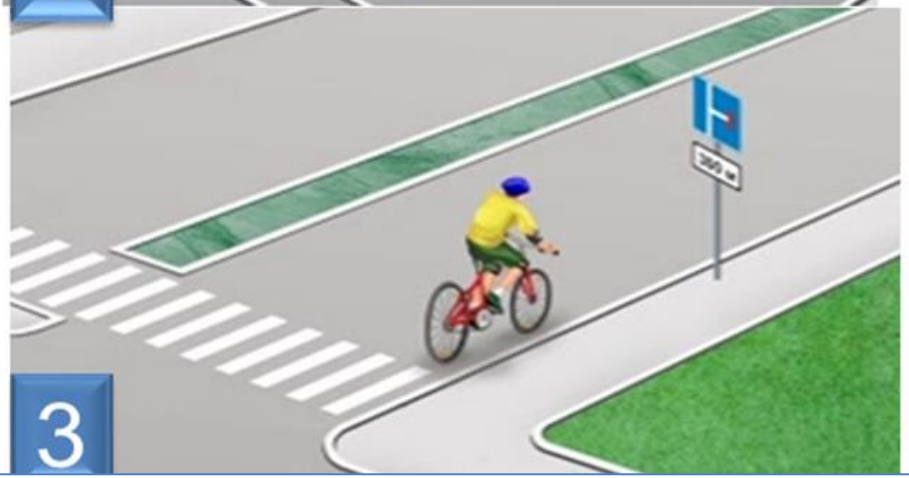

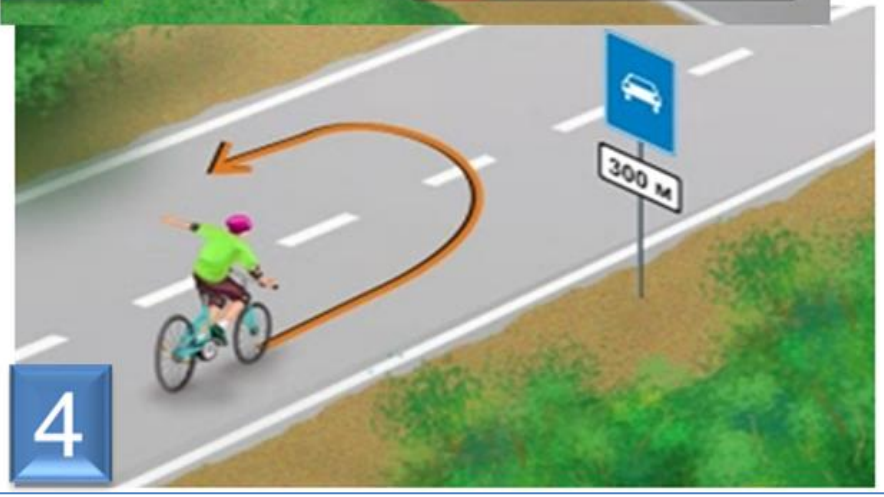

Отметь нарушителей

Задача № 12

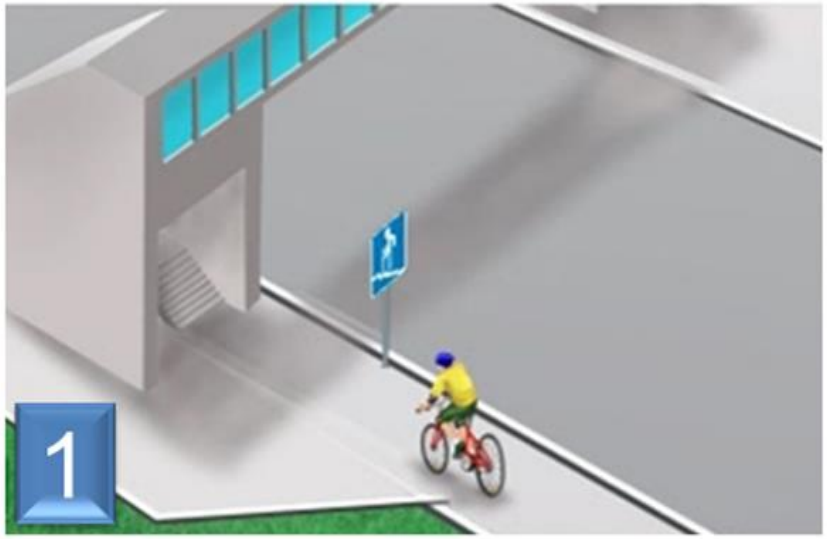

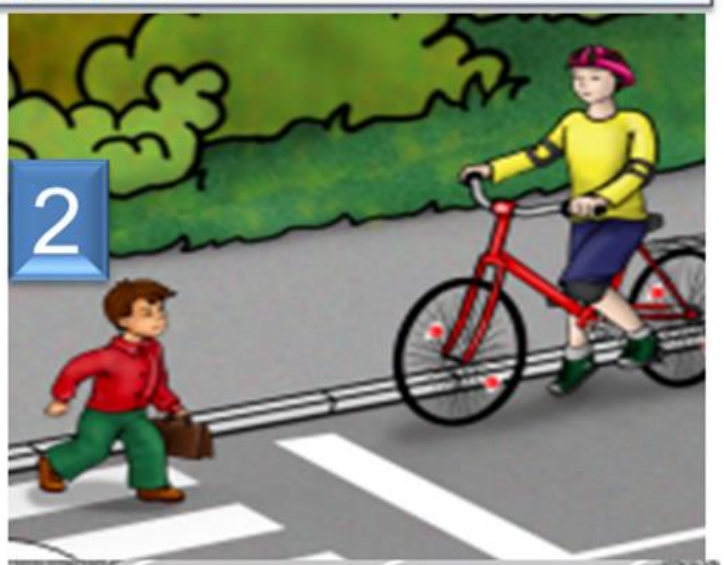

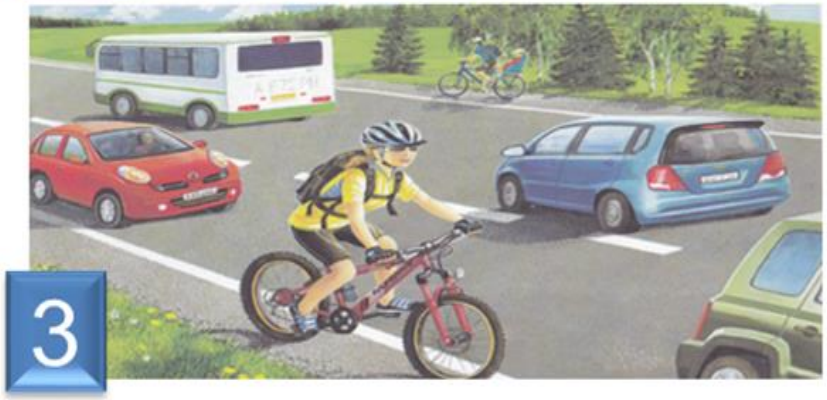

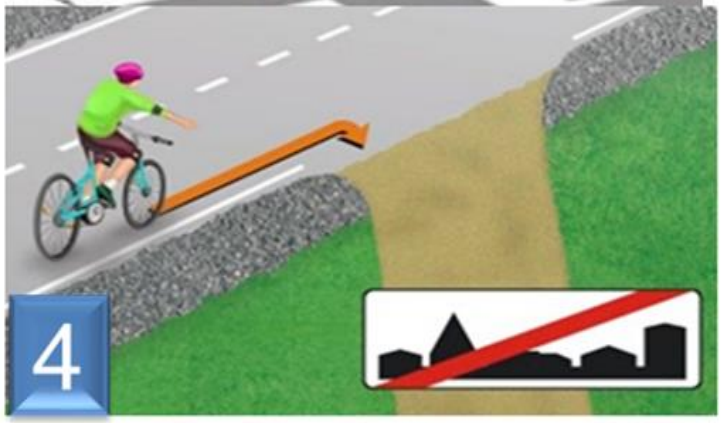

Отметь соблюдающих правила дорожного движения (велосипедисту 13 лет)

Задача №13

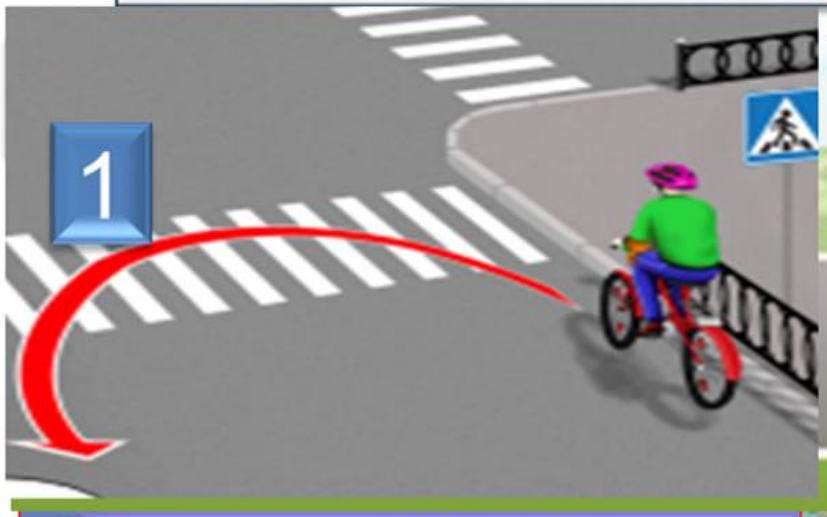

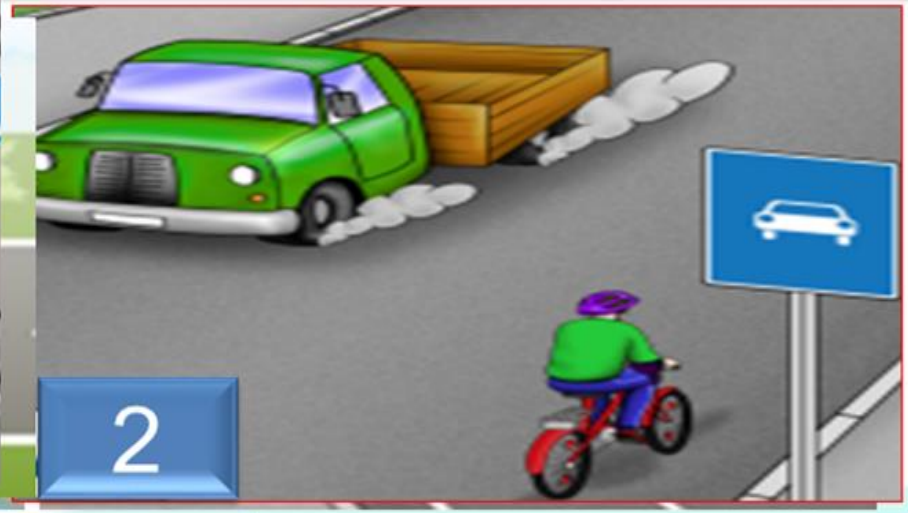

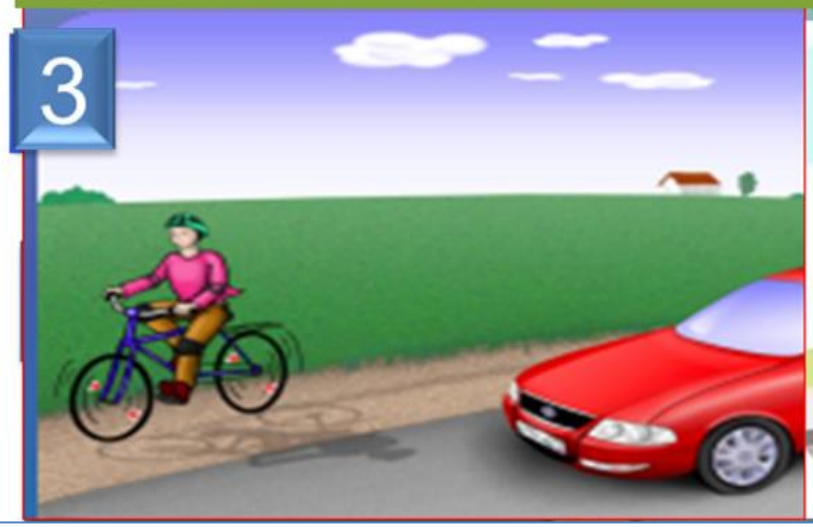

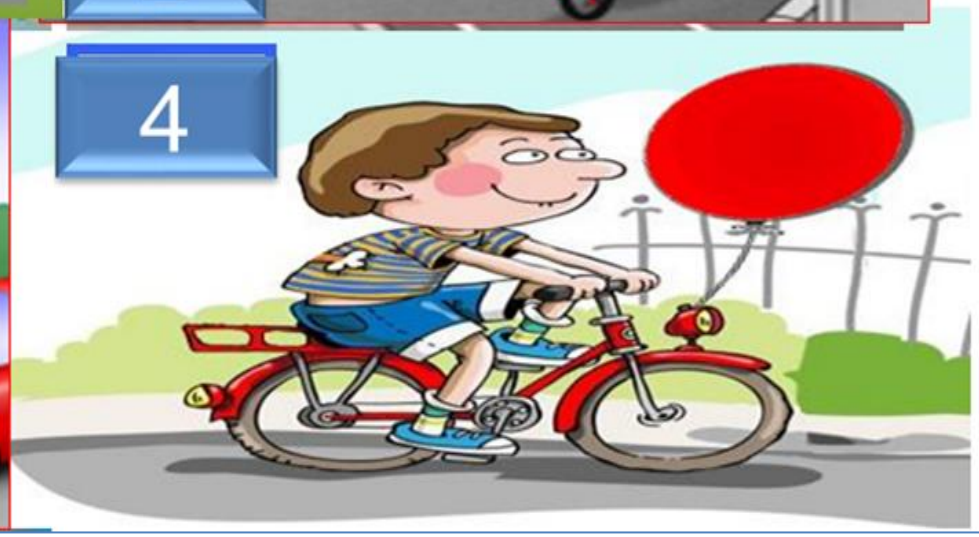

Отметь соблюдающих правила дорожного движения

Задача №14

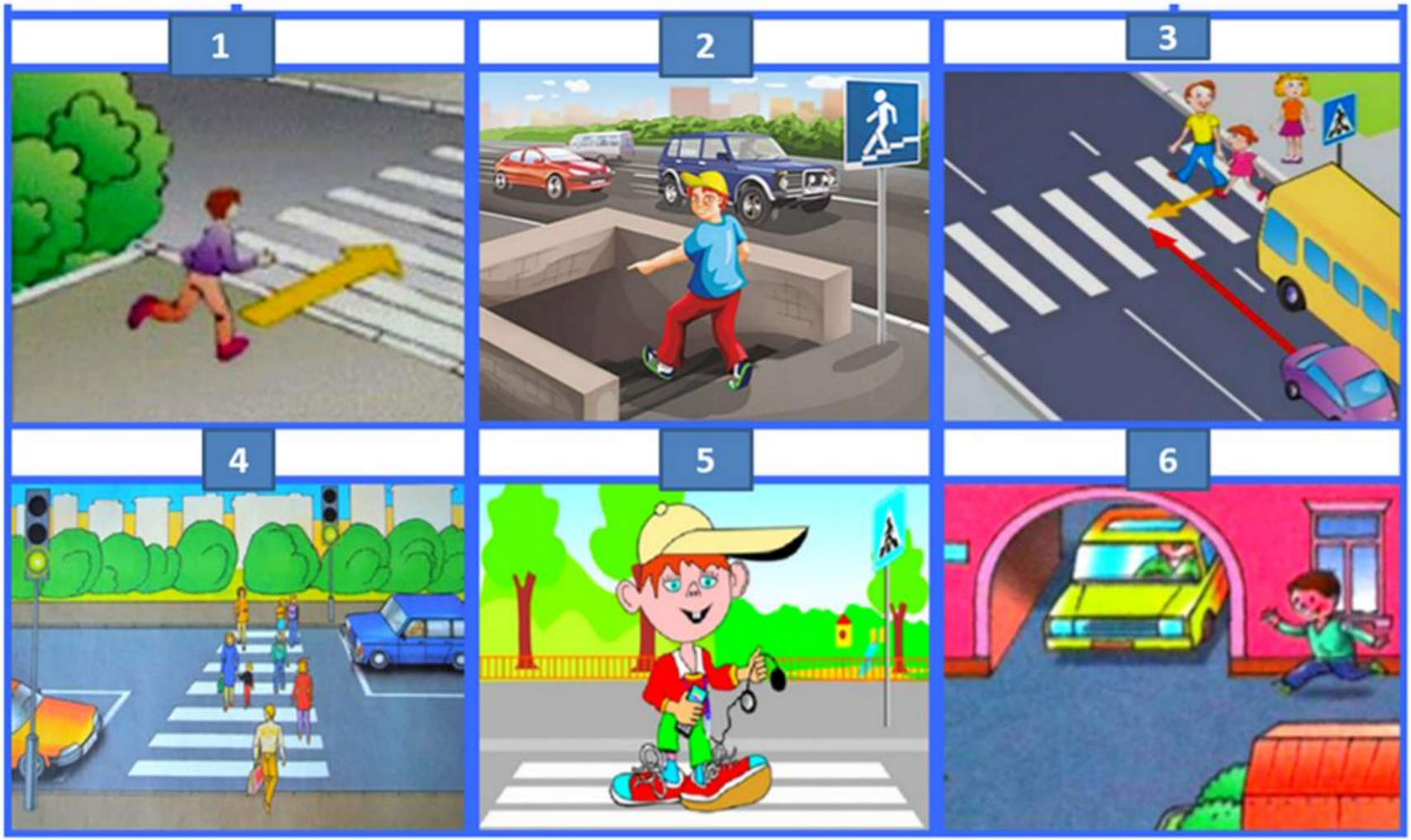

На каких картинках изображены дорожные ловушки для пешеходов?

Задача №15

На каких картинках нарушены правила перевозки пассажиров?

1

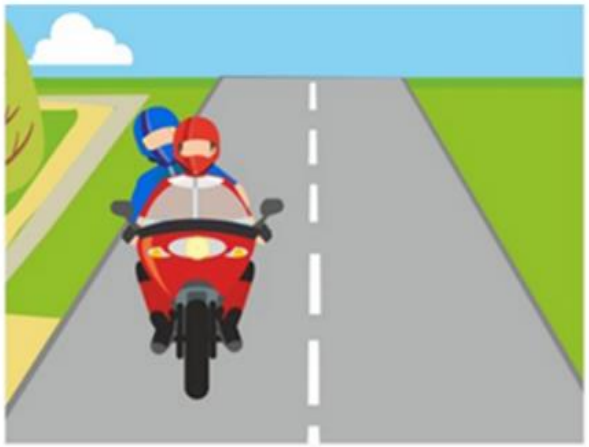

3

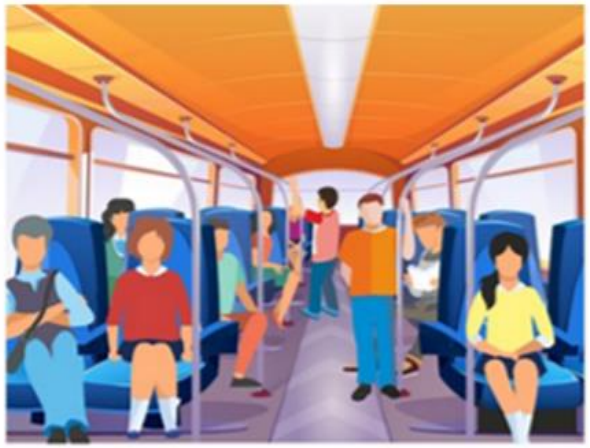

2

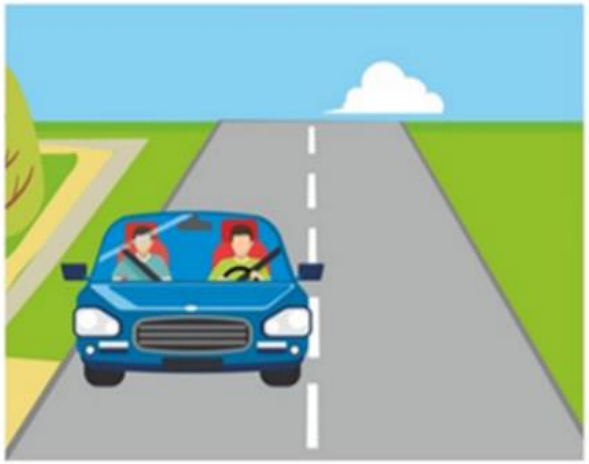

4

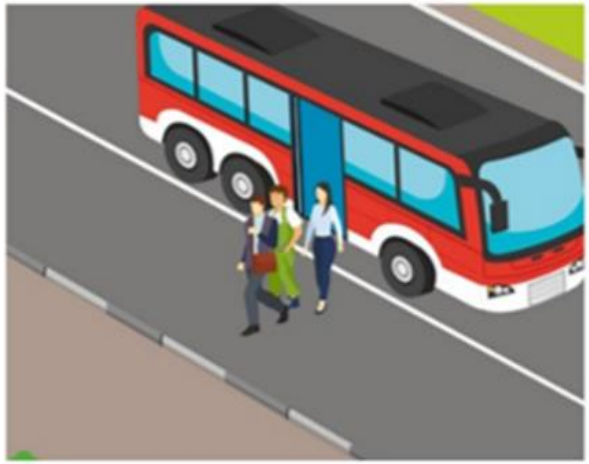

Задача №16

Кто из пешеходов нарушает ПДД?

1

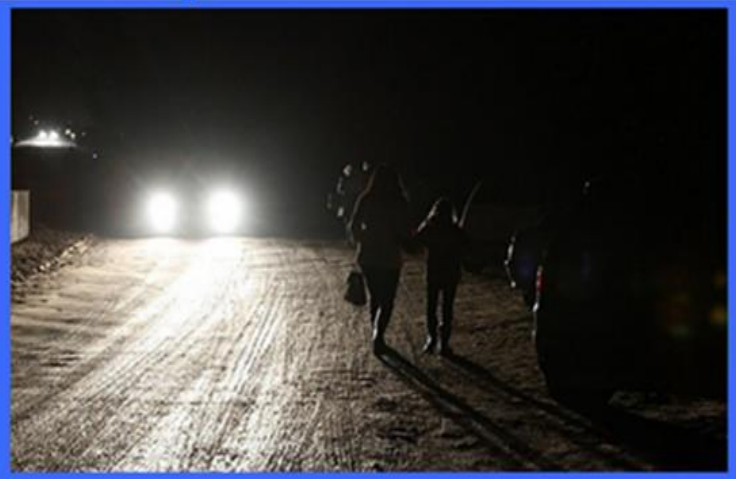

2

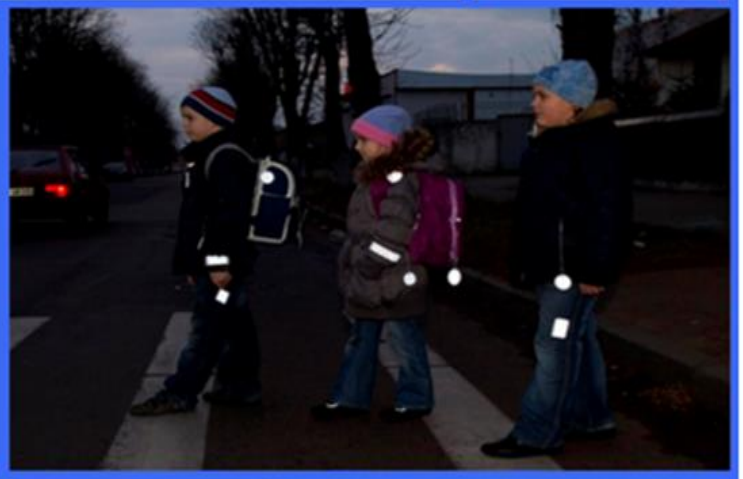

3

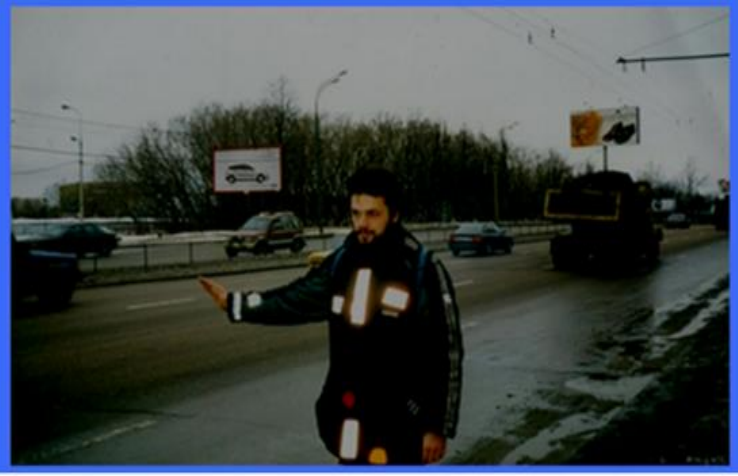

4

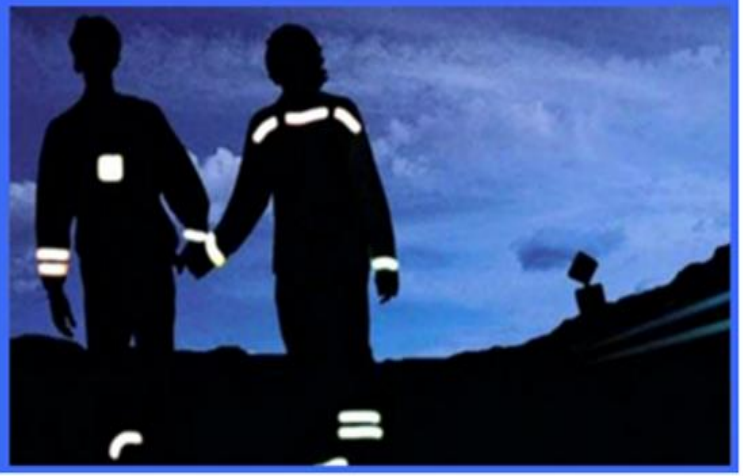

Задача №17

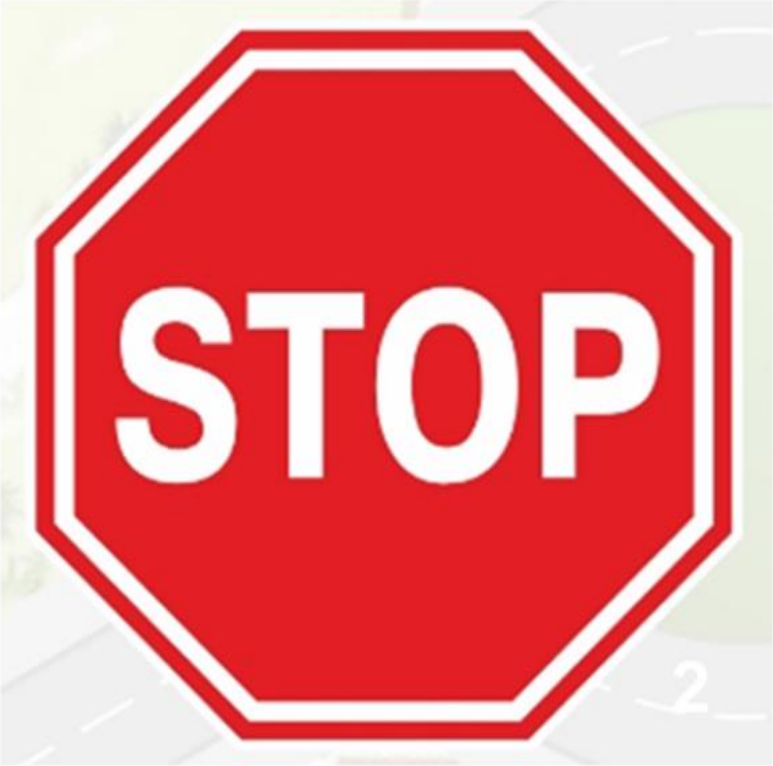

1 Знак называется *«СТОП»*

2 Знак называется *«Движение без остановки запрещено»*

3 Знак относится к категории *«Запрещающие знаки»*

Задача № 18

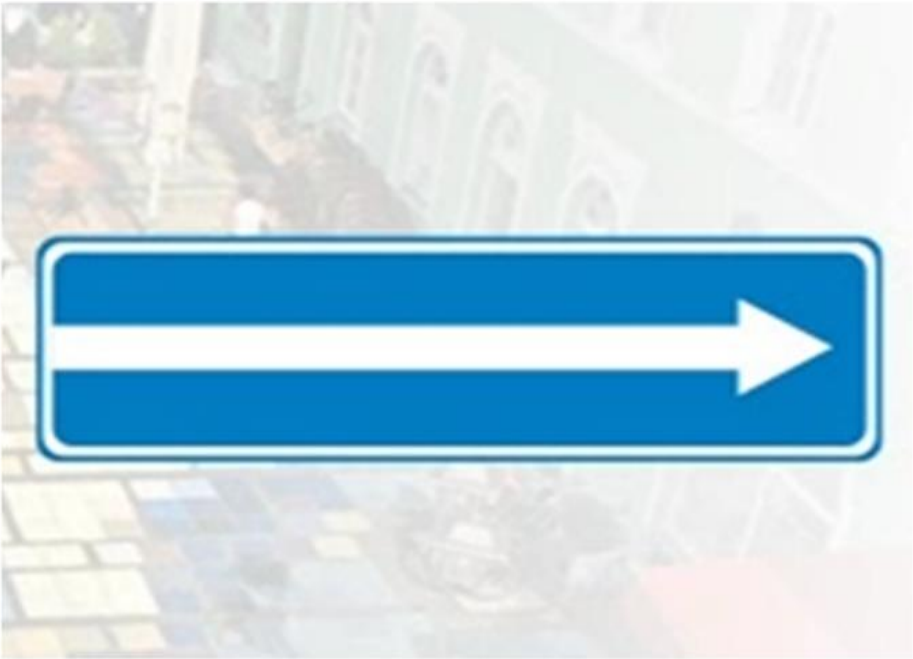

1. Знак называется *«Выезд на дорогу с односторонним движением»*
2. Знак *называется «Одностороннее движение»*
3. Знак *относится к предписывающим знакам*

Задача №19

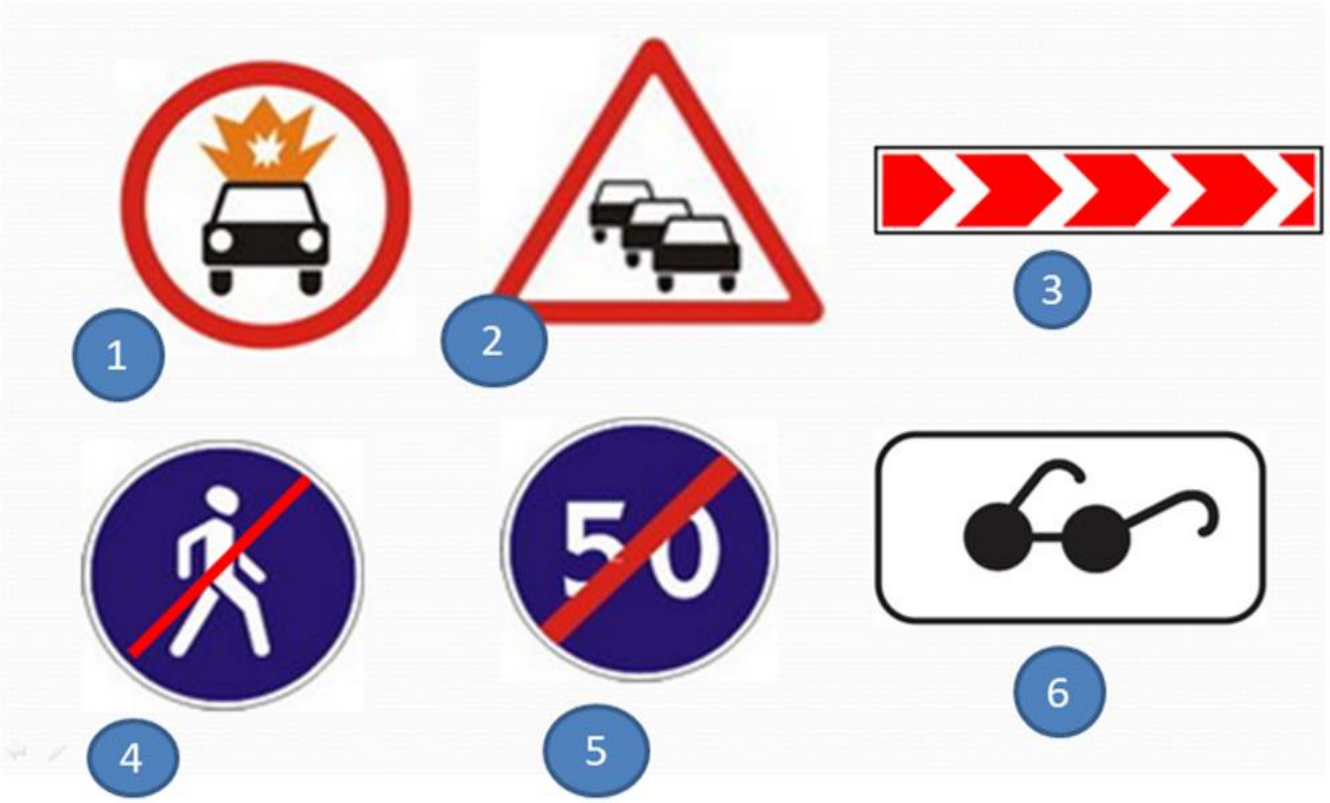

Какого знака не существует в ПДД РФ?

Задача № 20

Какие знаки запрещают движение транспортных средств, скорость которых по технической характеристике или их состоянию менее 40 км/ч?

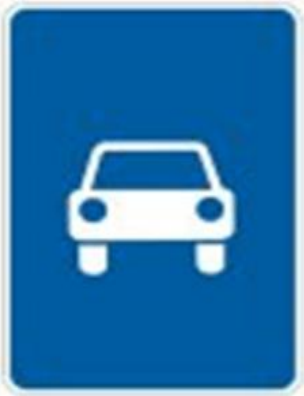

1

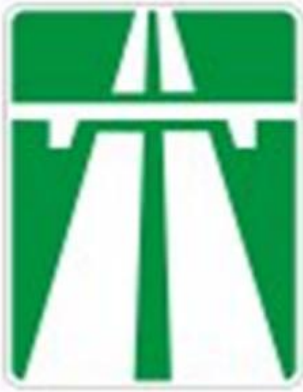

2

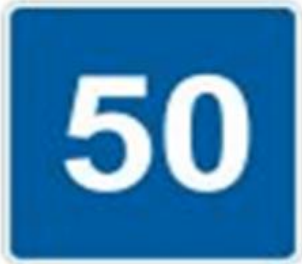

3